16 เวลา

16.1 ช่วงเวลาของวัน

ระบายสีรูปกิจกรรมที่เกิดขึ้นในตอนกลางวัน

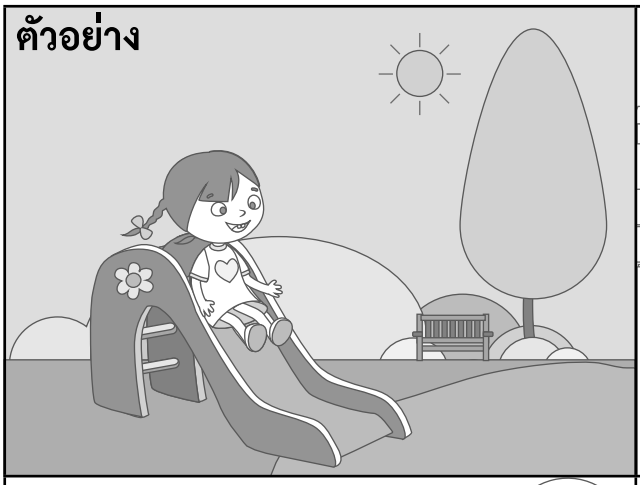

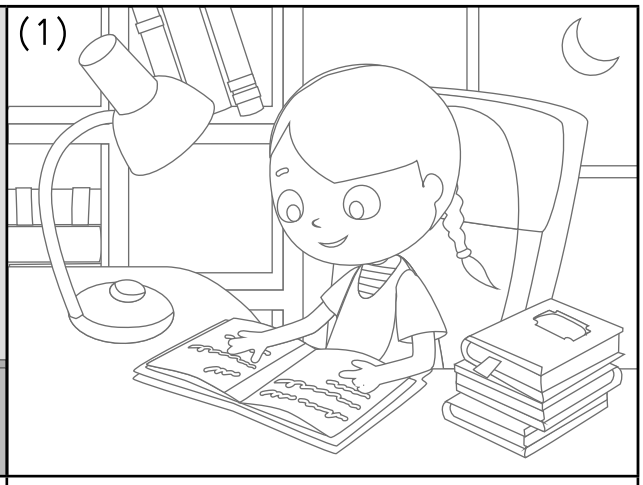

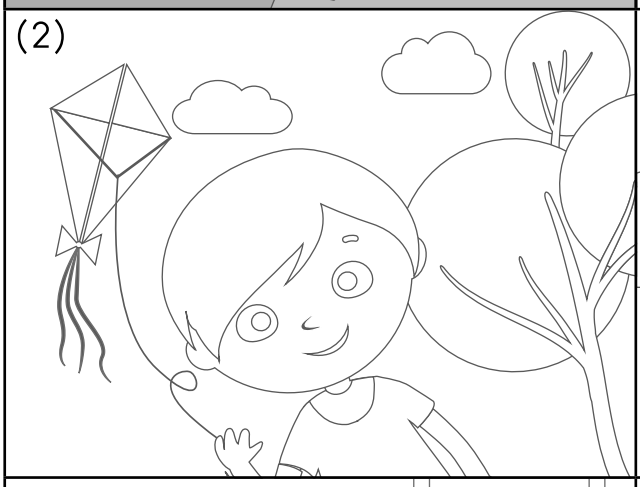

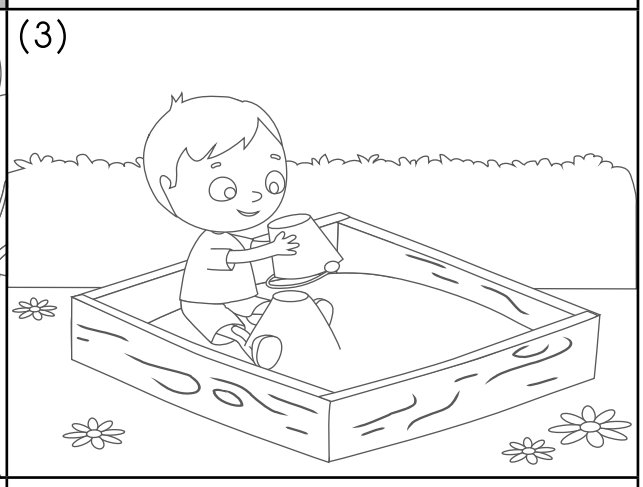

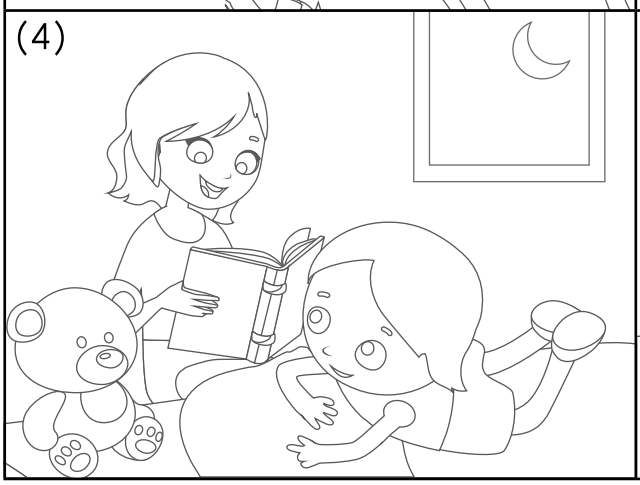

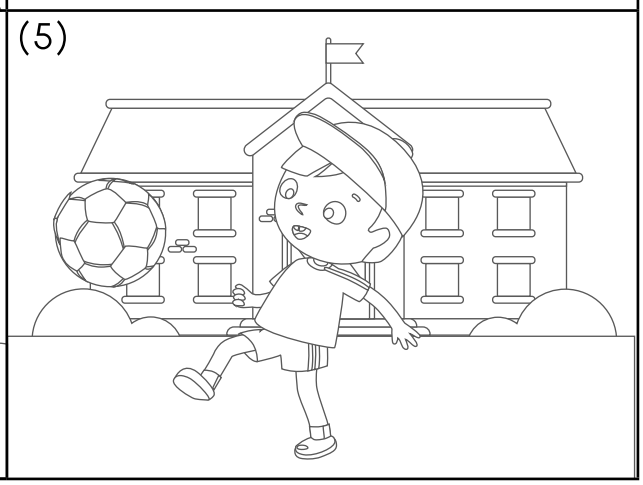

ระบายสีรูปกิจกรรมที่เกิดขึ้นในตอนกลางคืน

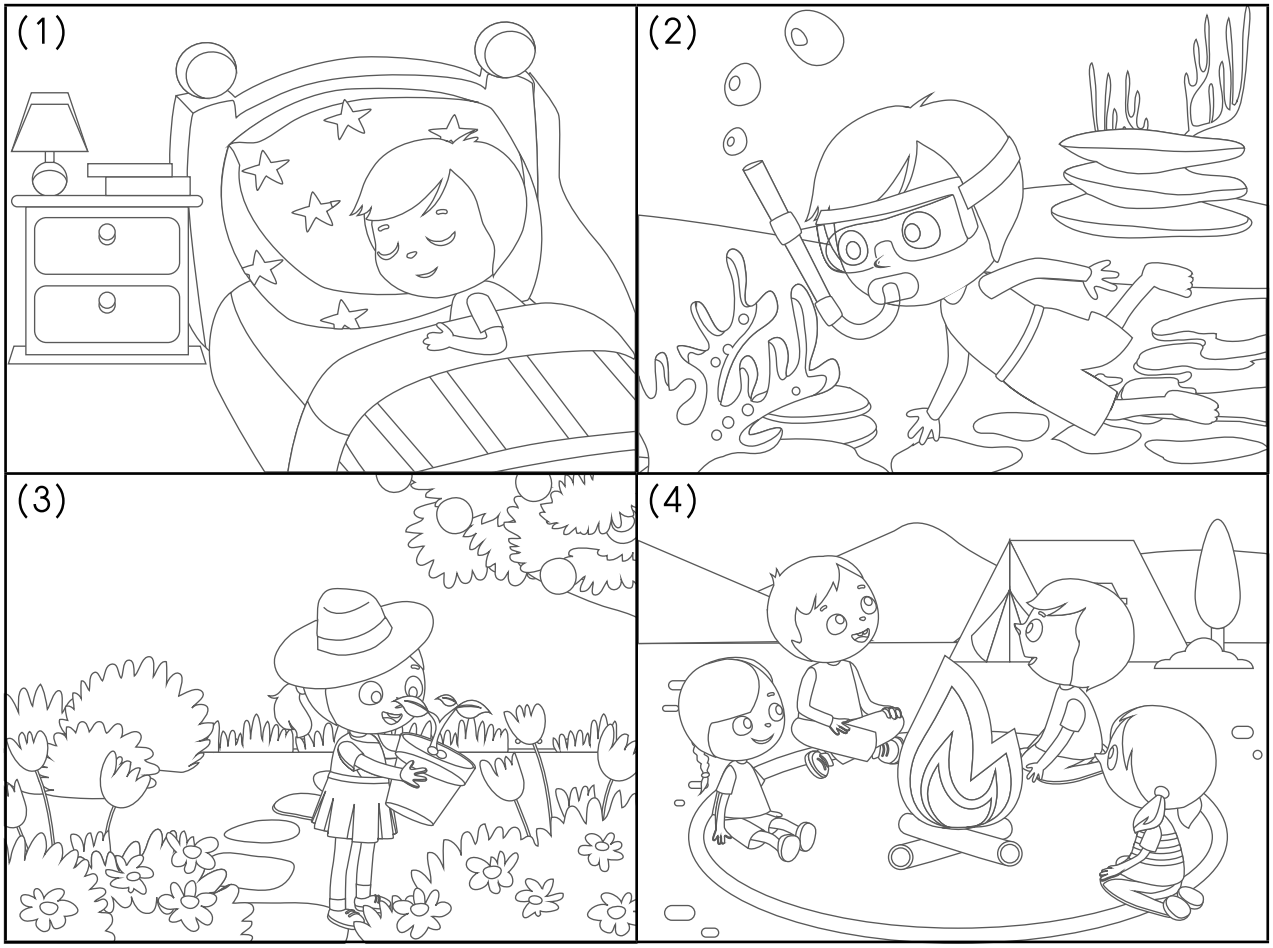

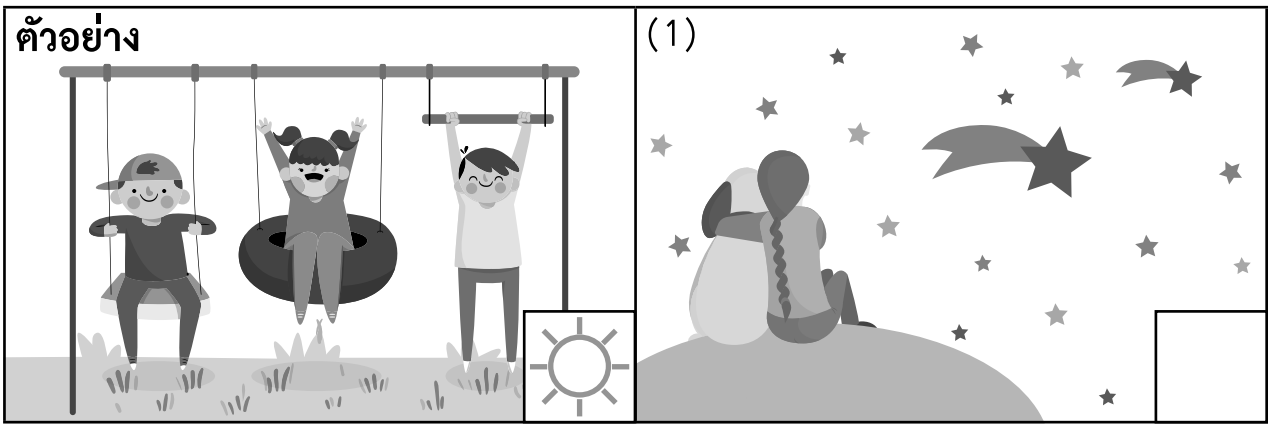

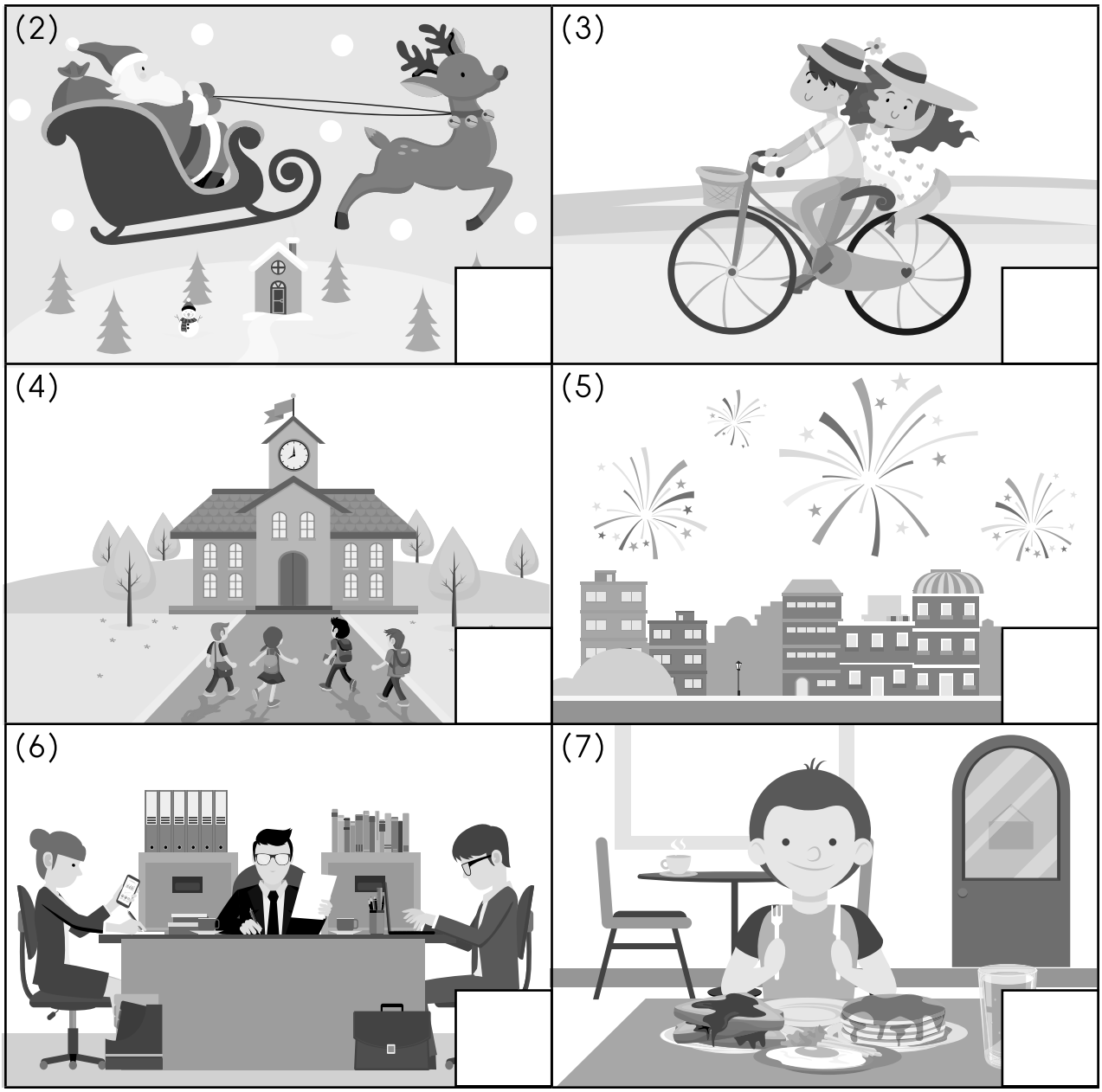

จากภาพ ถ้าเหตุการณ์เกิดขึ้นในตอนกลางวันให้วาด ☼
ถ้าเหตุการณ์เกิดขึ้นในตอนกลางคืนให้วาด ☾ ลงในช่องว่าง

(2)
(3)
(4)
(5)
(6)
(7)

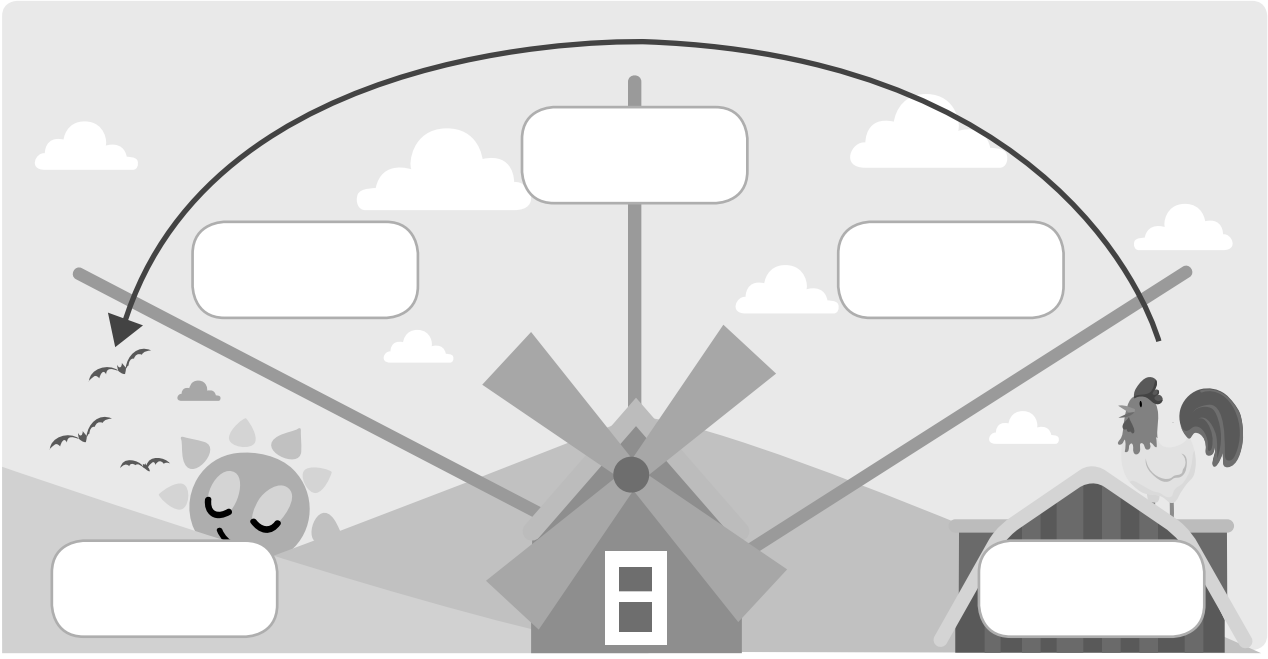

ตอบคำถามต่อไปนี้โดยใช้คำว่า "เช้า", "สาย", "เที่ยง", "บ่าย" หรือ "เย็น"

(1) ดวงอาทิตย์ขึ้นช่วงเวลาใด _____

(2) ดวงอาทิตย์ตกช่วงเวลาใด _____

(3) เด็ก ๆ ตื่นนอนช่วงเวลาใด _____

(4) เด็ก ๆ เล่นกีฬาช่วงเวลาใด _____

(5) เด็ก ๆ รับประทานอาหารช่วงเวลาใด _____