11.3 การเปรียบเทียบและเรียงลำดับความยาว

ระบายสีสิ่งที่ยาวที่สุด

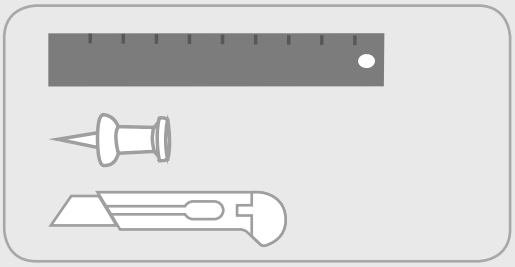

ตัวอย่าง

(1)

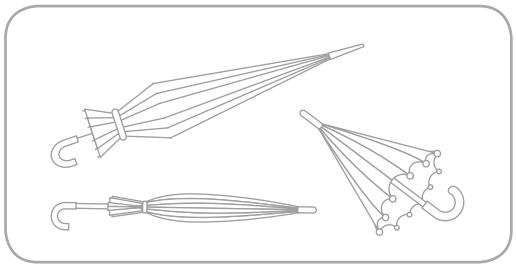

(2)

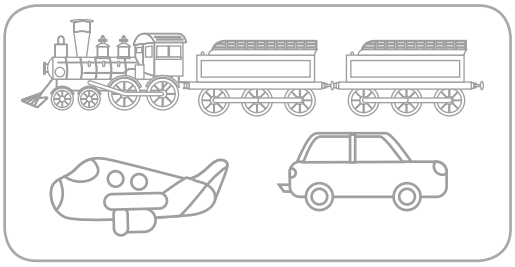

(3)

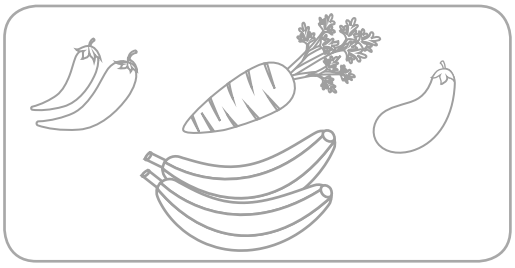

(4)

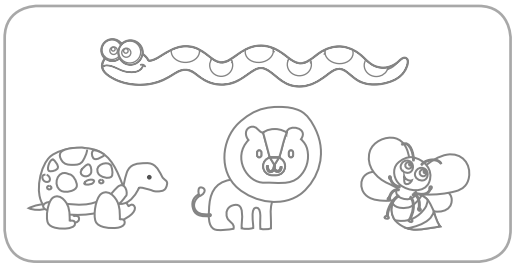

(5)

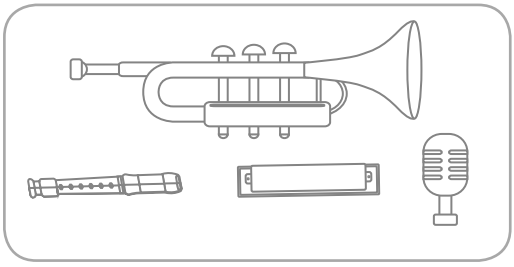

(6)

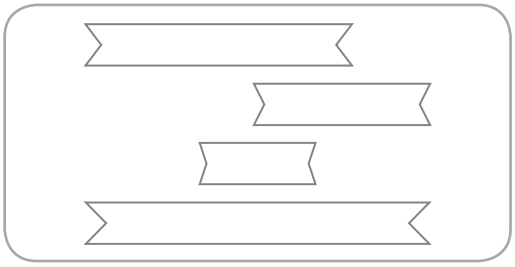

(7)

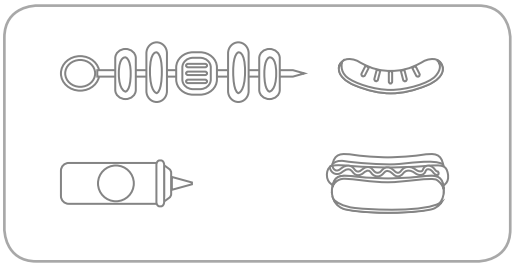

(8)

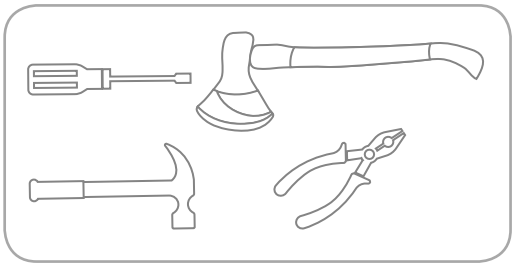

ระบายสีสิ่งที่สั้นที่สุด

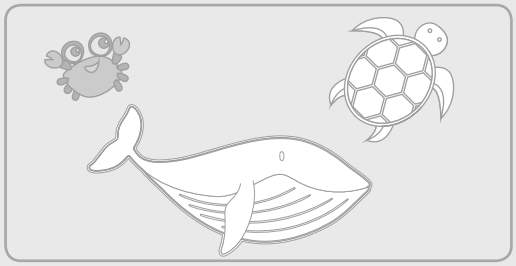

ตัวอย่าง

(1)

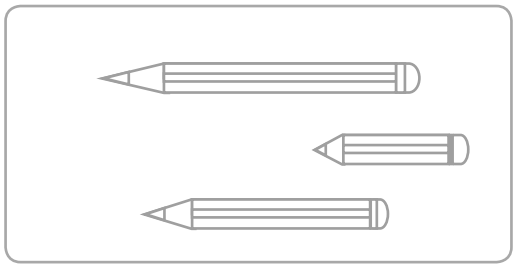

(2)

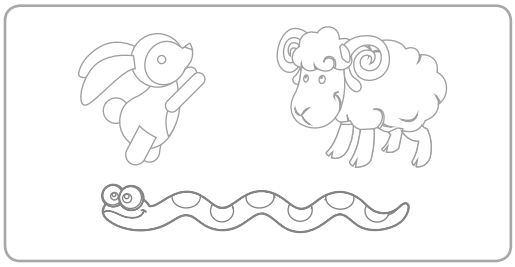

(3)

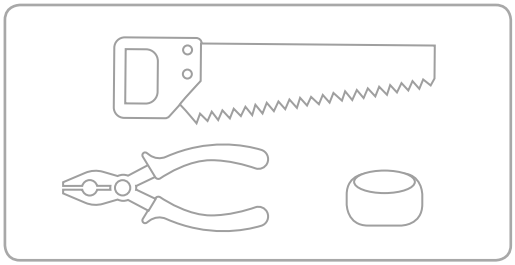

(4)

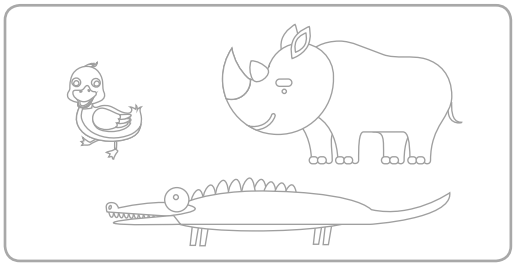

(5)

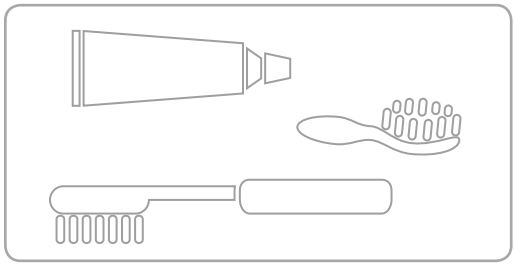

(6)

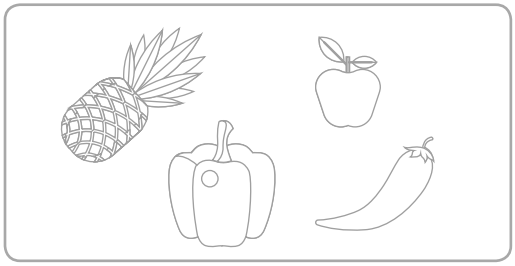

(7)

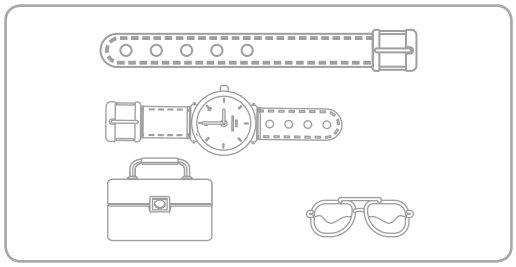

(8)

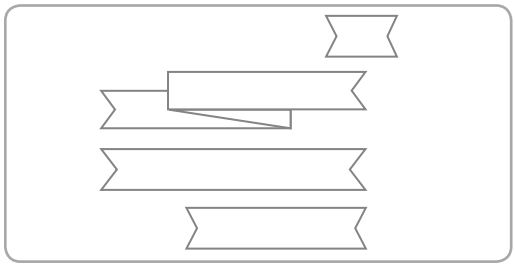

ทำเครื่องหมาย ✓ หรือ ✕ ลงในช่องว่างให้ถูกต้อง

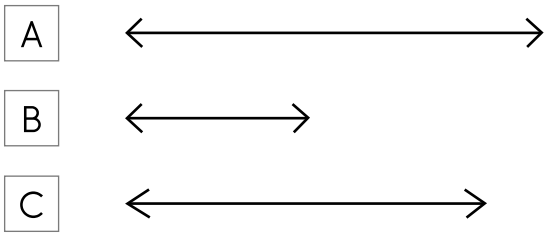

(1) เส้น C สั้นกว่าเส้น A ☐

(2) เส้น A ยาวเท่ากับเส้น C ☐

(3) เส้น C สั้นที่สุด ☐

(4) เส้น B สั้นกว่าเส้น A และเส้น C ☐