5 จำนวนนับ 11-20 (ตอนที่ 1)

5.1 จำนวนนับ 11-20

เติมคำตอบลงในช่องว่างให้ถูกต้อง

	รูปภาพ	เลขอารบิก	เลขไทย	ตัวหนังสือ
ตัวอย่าง	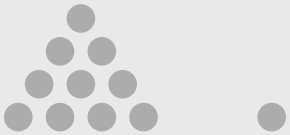	11	๑๑	สิบเอ็ด
(1)	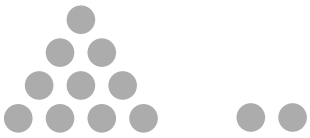			
(2)	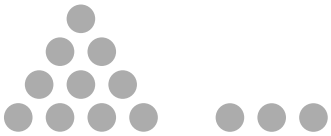			
(3)	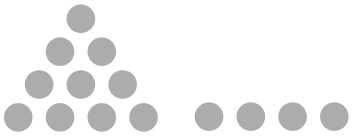			
(4)	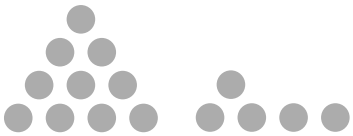			
(5)	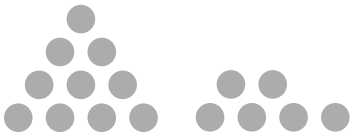			

	รูปภาพ	เลขอารบิก	เลขไทย	ตัวหนังสือ
(6)	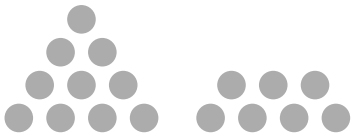			
(7)	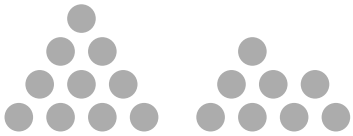			
(8)	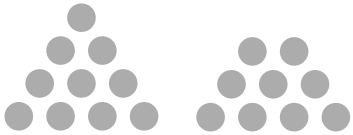			
(9)	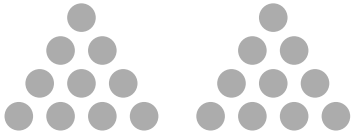			

วงล้อมรอบตัวเลขที่แสดงจำนวนรูปภาพ

ตัวอย่าง

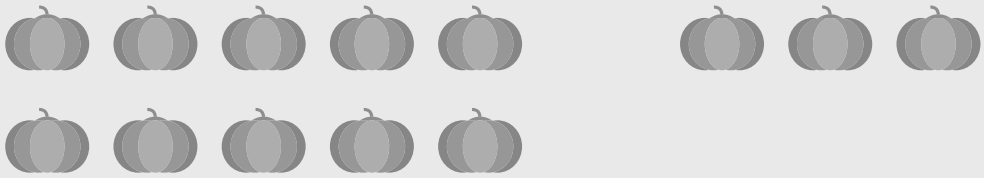

11 13 14

(1)

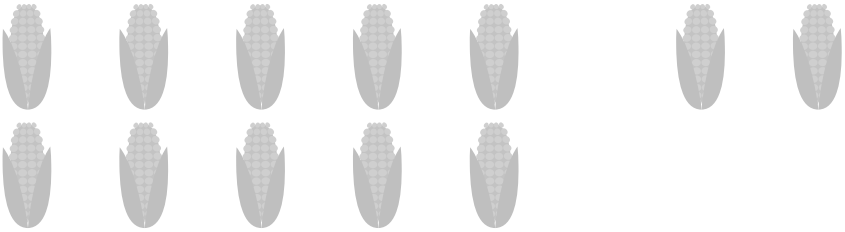

12 16 18

(2)

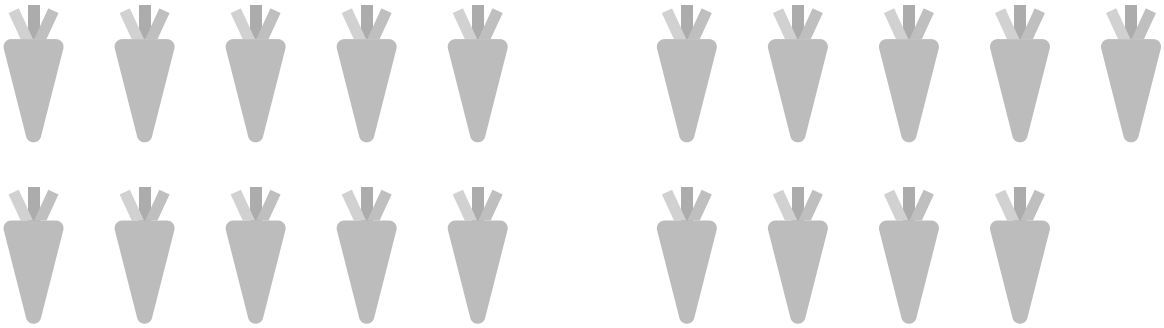

17 19 20

(3)

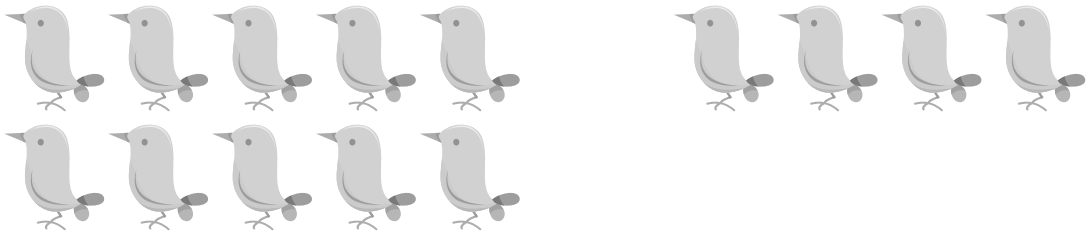

14	16	18

(4)

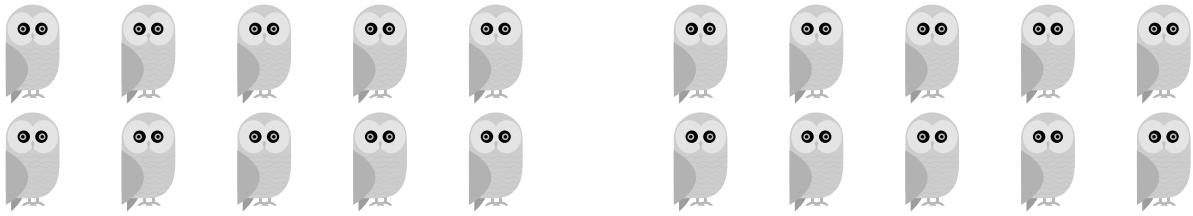

15	18	20

(5)

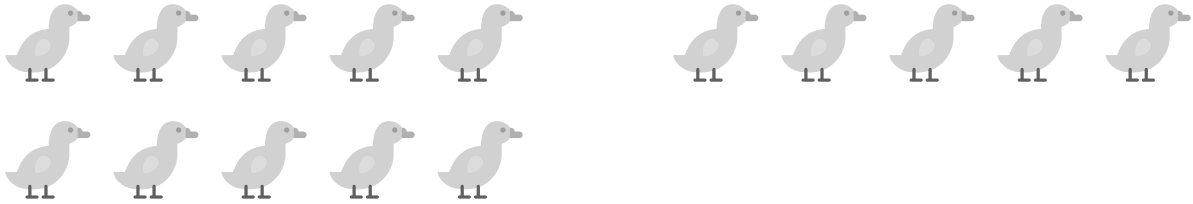

15	16	17

(6)

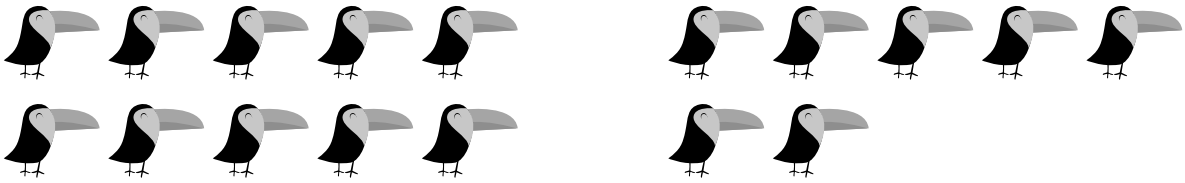

15	17	19

ระบายสีรูปภาพตามจำนวนต่อไปนี้

ตัวอย่าง

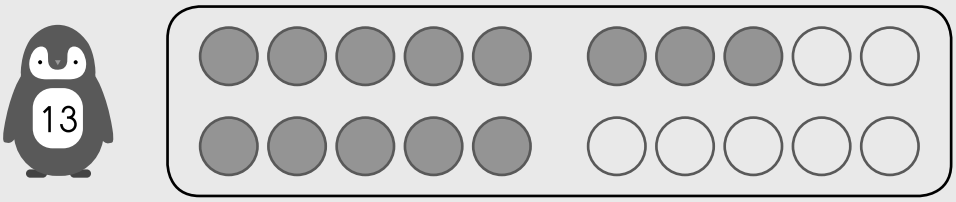

(1)

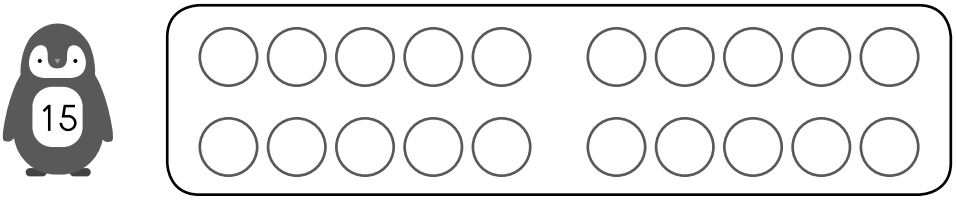

(2)

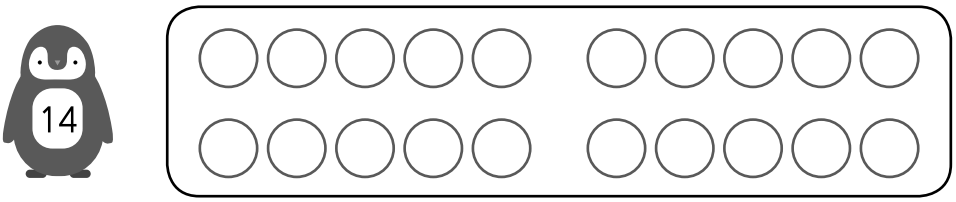

(3)

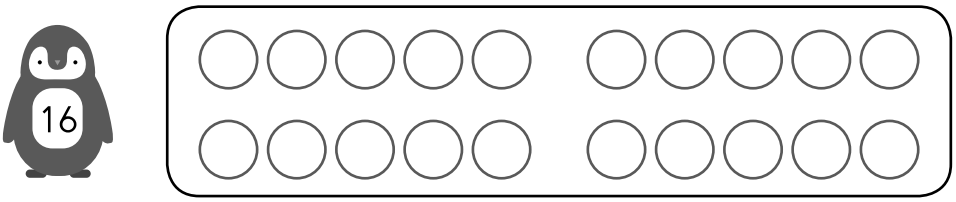

(4)

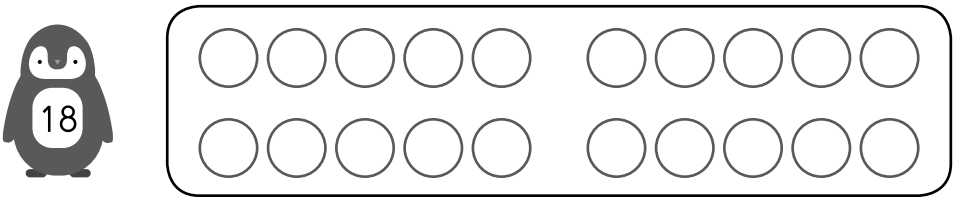

(5)

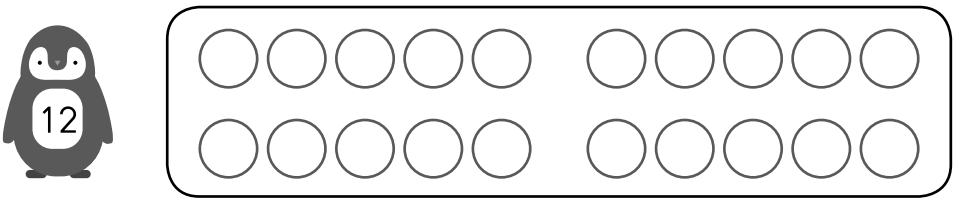