11.2 การเปรียบเทียบการชั่ง

ระบายสีสิ่งของที่หนักกว่า

ตัวอย่าง

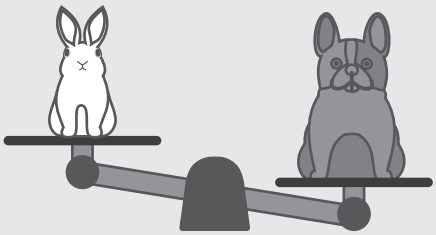

(1)

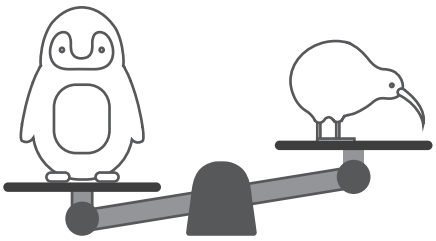

(2)

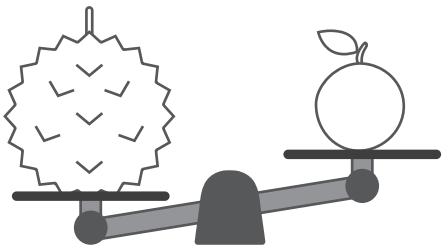

ระบายสีสิ่งของที่เบากว่า

ตัวอย่าง

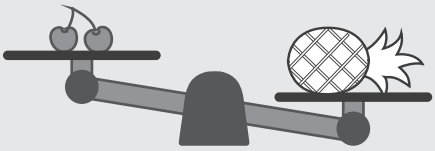

(1)

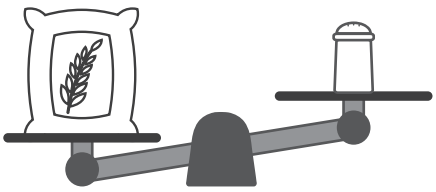

(2)

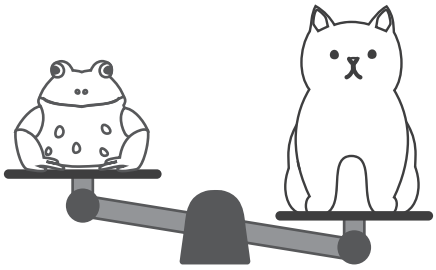

ระบายสีสิ่งของที่หนักที่สุด

ตัวอย่าง

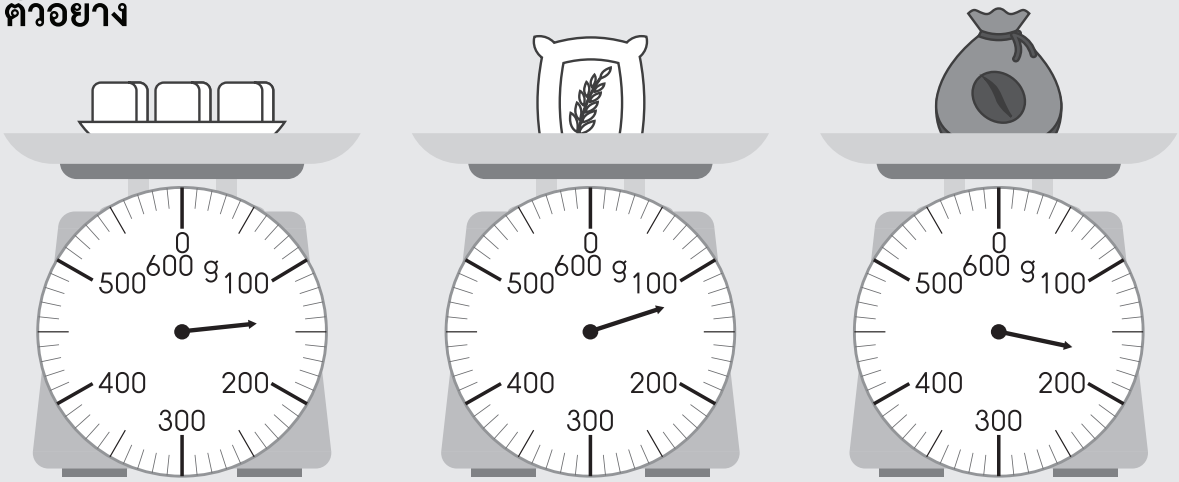

(1)

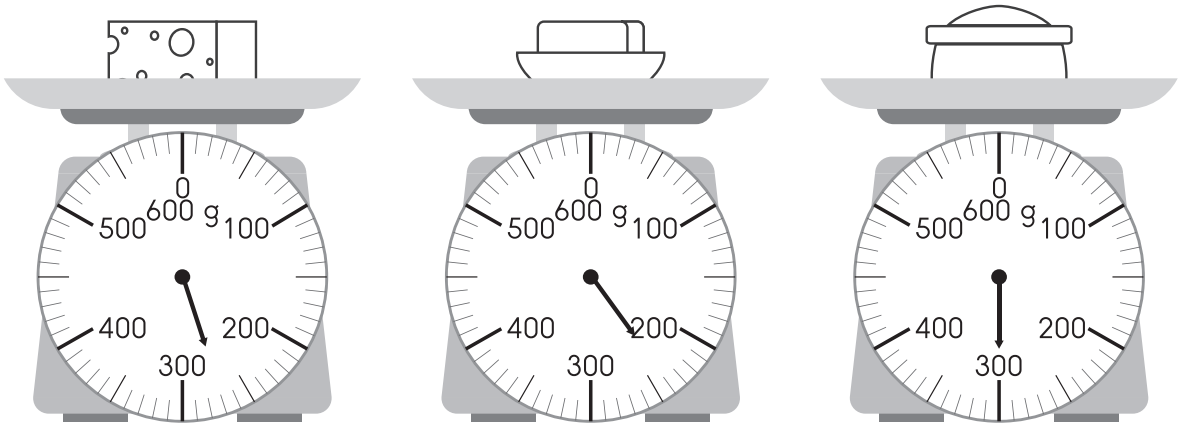

(2)

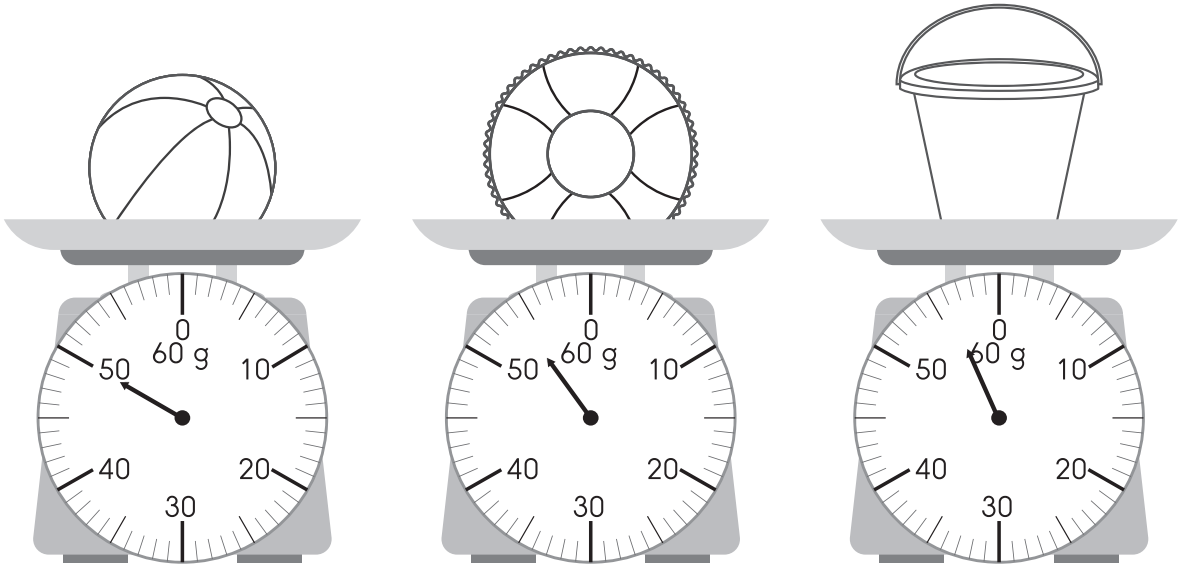

ระบายสีสิ่งของที่เบาที่สุด

ตัวอย่าง

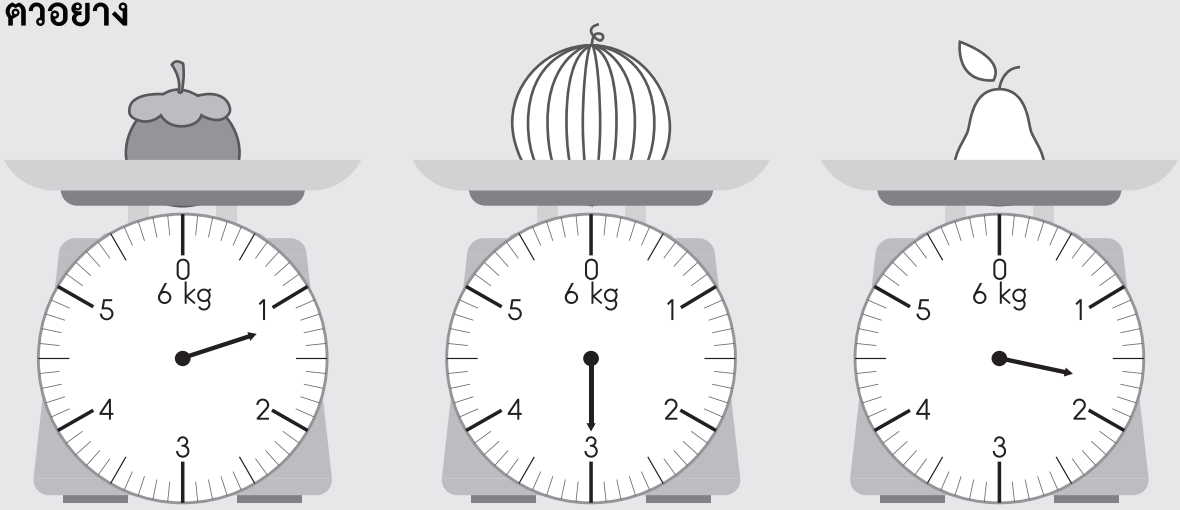

(1)

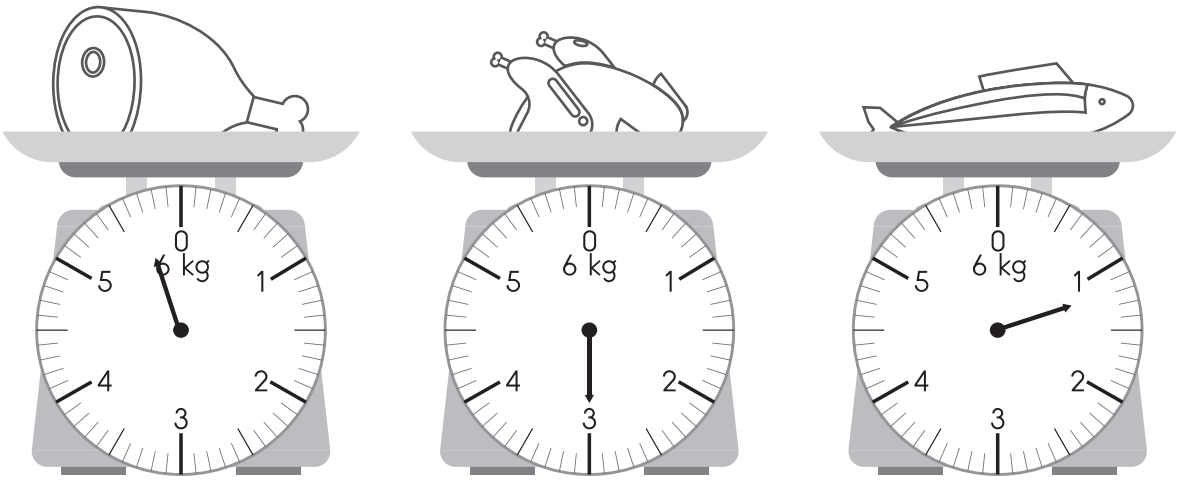

(2)

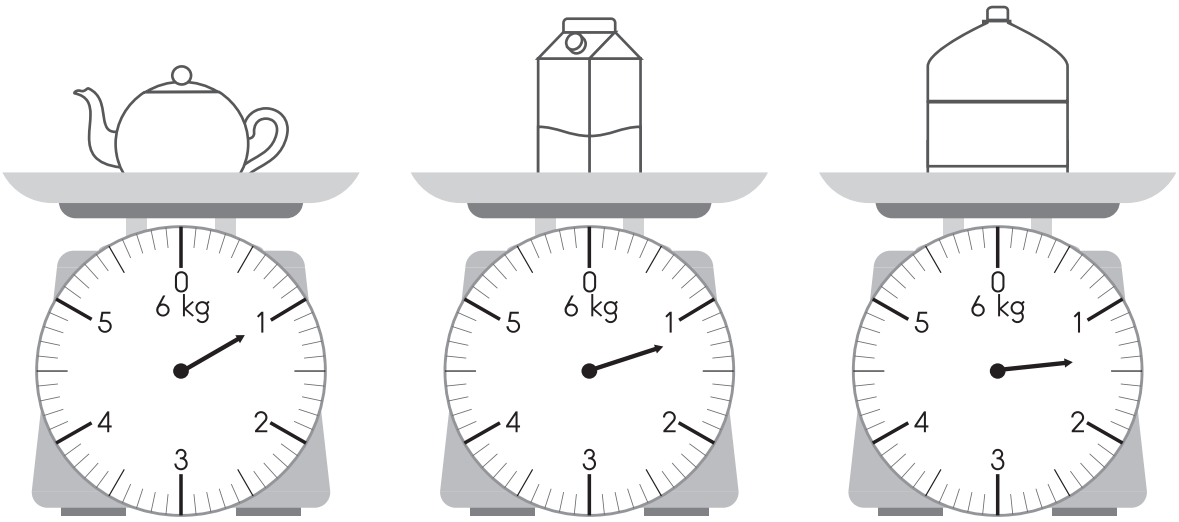

เติมคำตอบลงในช่องว่างให้ถูกต้อง

ตัวอย่าง

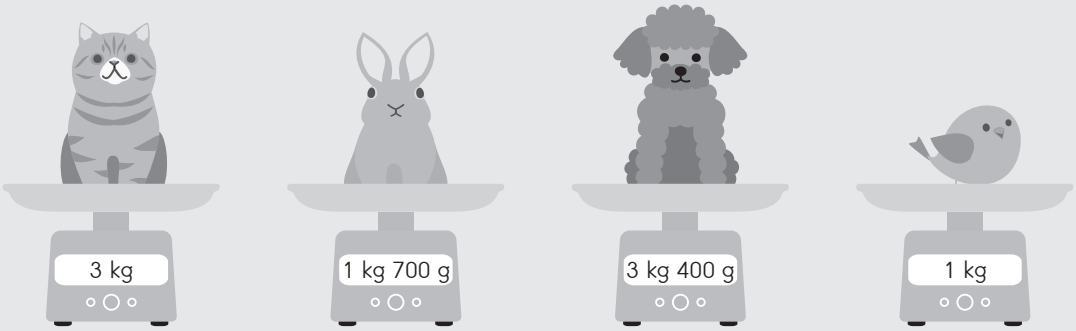

อะไรเบาที่สุด นก

อะไรหนักที่สุด สุนัข

เรียงลำดับน้ำหนักจากเบาที่สุดไปหนักที่สุด

นก, กระต่าย, แมว, สุนัข

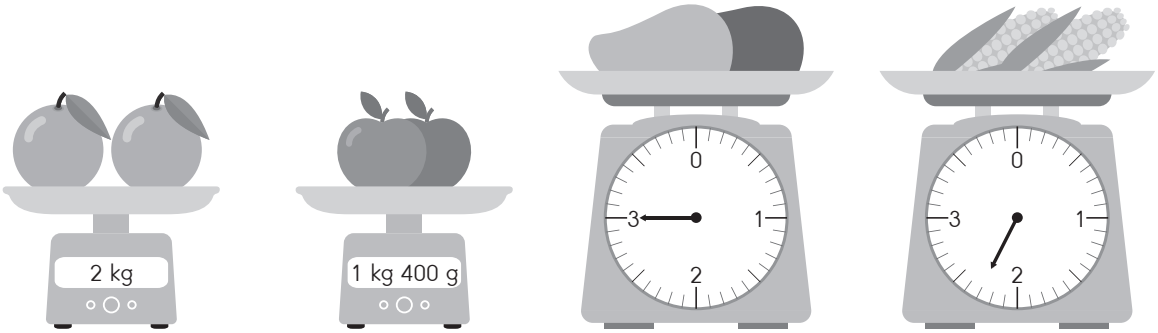

(1) อะไรเบาที่สุด_____

(2) อะไรหนักที่สุด_____

(3) เรียงลำดับน้ำหนักจากเบาที่สุดไปหนักที่สุด

_____

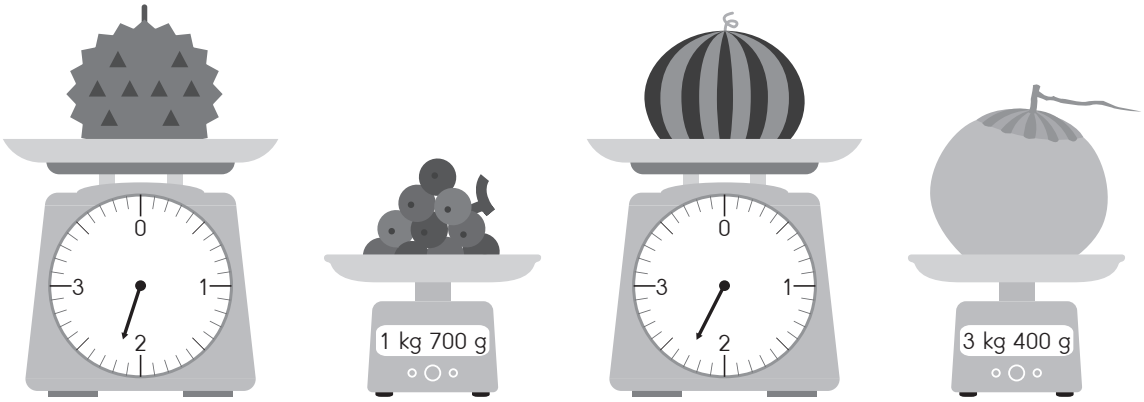

(4) อะไรเบาที่สุด_____

(5) อะไรหนักที่สุด_____

(6) เรียงลำดับน้ำหนักจากเบาที่สุดไปหนักที่สุด

_____

เติมคำตอบลงในช่องว่างให้ถูกต้อง

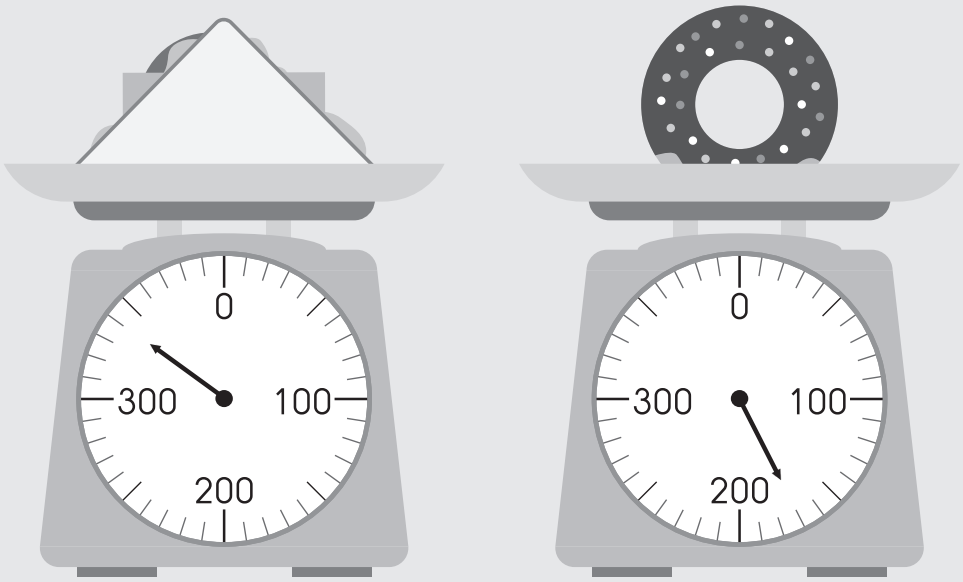

ตัวอย่าง

แซนวิช_____มากกว่า_____โดนัท อยู่_____170_____กรัม

(1)

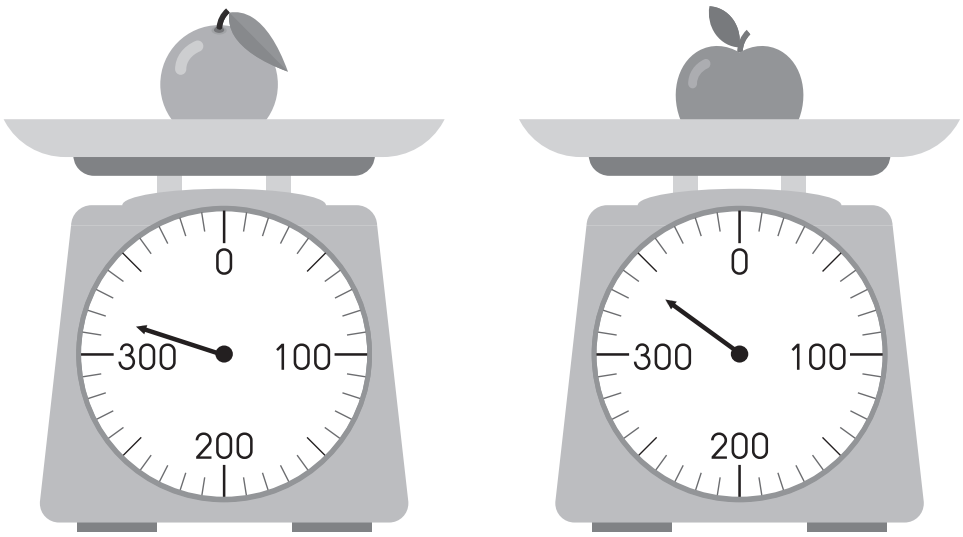

ส้ม_____แอปเปิล อยู่_____กรัม

(2)

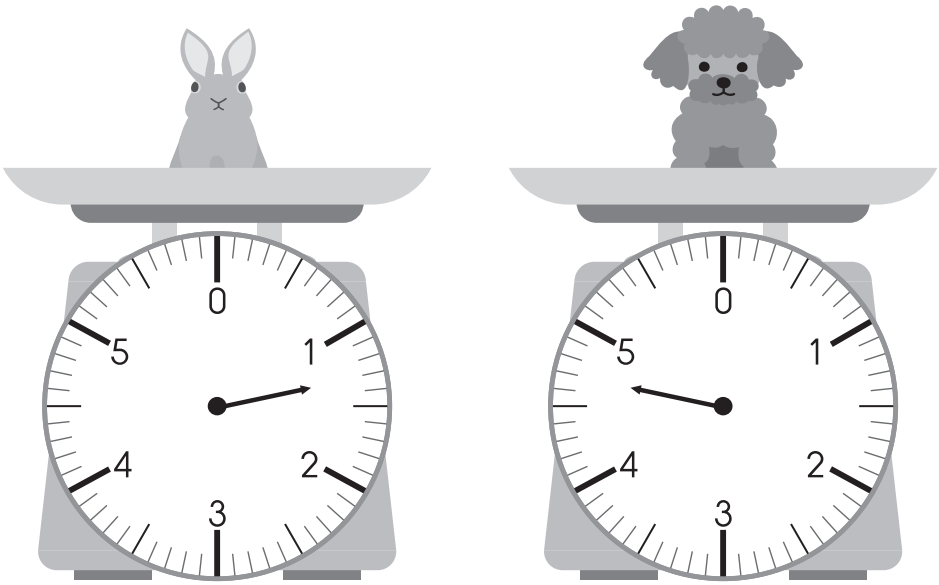

สุนัข_____กระต่าย อยู่_____กิโลกรัม_____ขีด

เรียงลำดับจากหนักที่สุดไปเบาที่สุด

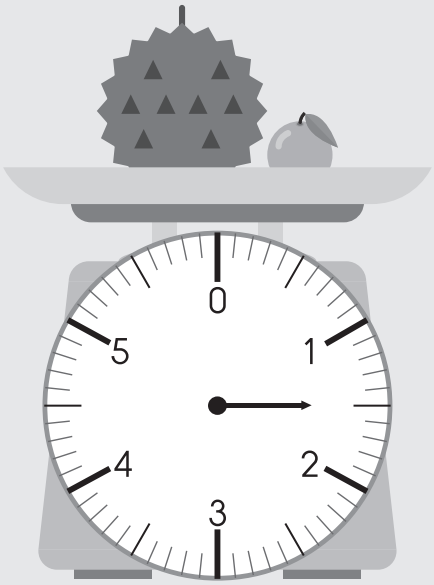

ตัวอย่าง

ส้มหนัก 2 ขีด

กิโลกรัม	ขีด
1 – 	5 2
1	3

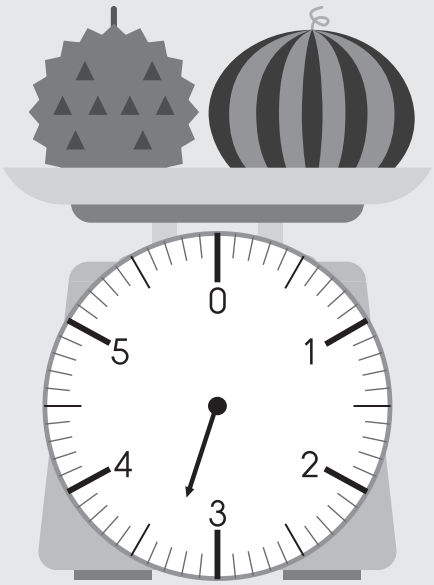

ทุเรียนหนัก 1 กิโลกรัม 3 ขีด

กิโลกรัม	ขีด
3 – 1	3 3
2	0

แตงโมหนัก 2 กิโลกรัม

ตอบ แตงโม, ทุเรียน, ส้ม

หนักที่สุด เบาที่สุด

(1)

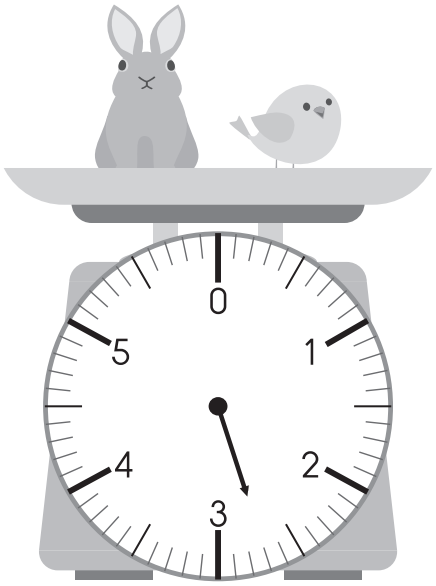

นกหนัก 7 ขีด

กิโลกรัม	ขีด

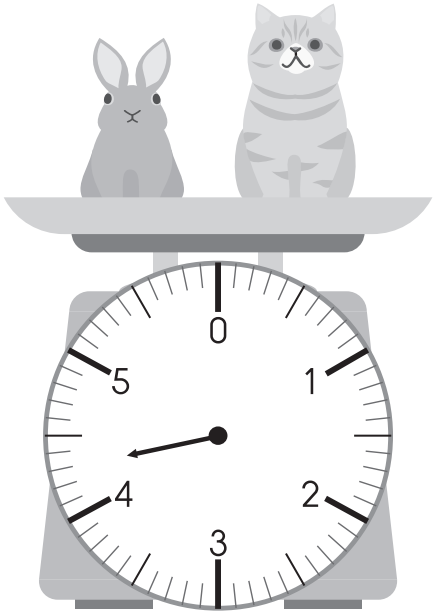

กระต่ายหนัก_____กิโลกรัม

กิโลกรัม	ขีด

แมวหนัก_____กิโลกรัม_____ขีด

ตอบ_____

หนักที่สุด เบาที่สุด

(2)

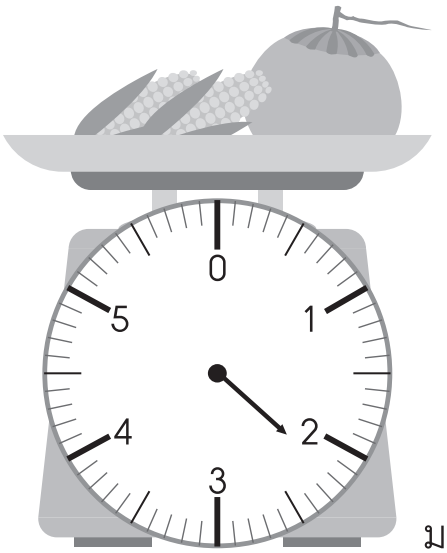

ข้าวโพดหนัก 1 กิโลกรัม

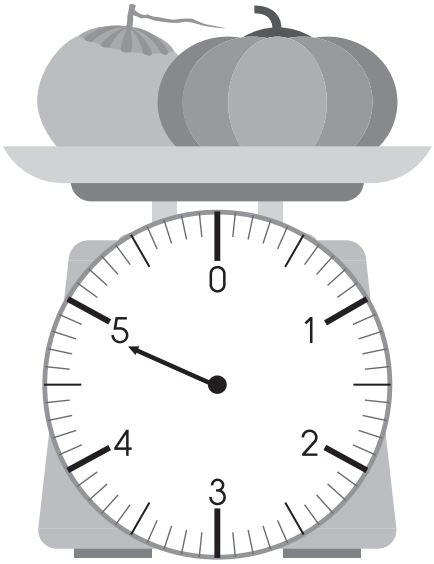

กิโลกรัม	ขีด

มะพร้าวหนัก_____กิโลกรัม_____ขีด

กิโลกรัม	ขีด

ฟักทองหนัก_____กิโลกรัม_____ขีด

ตอบ_____

หนักที่สุด เบาที่สุด

(3)

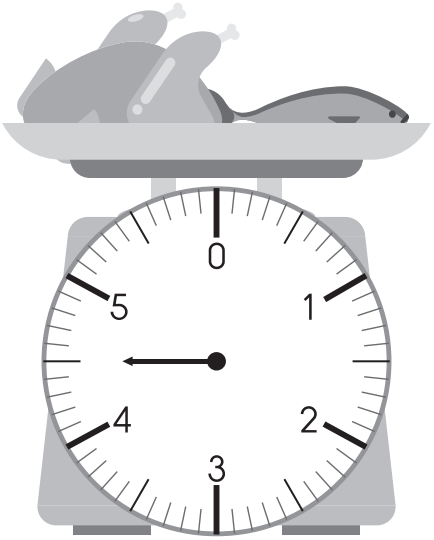

ไก่หนัก 2 กิโลกรัม

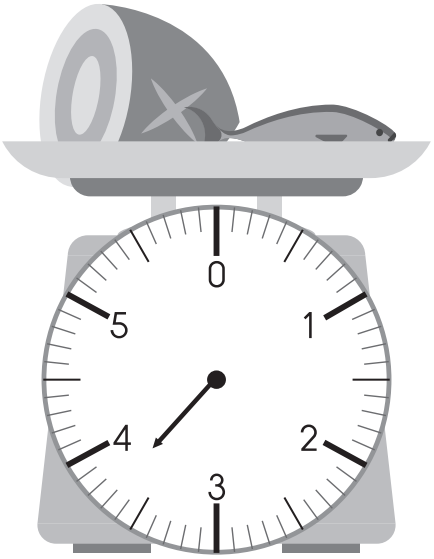

กิโลกรัม	ขีด

ปลาหนัก_____กิโลกรัม_____ขีด

กิโลกรัม	ขีด

เนื้อหนัก_____กิโลกรัม_____ขีด

ตอบ_____

หนักที่สุด เบาที่สุด

(4)

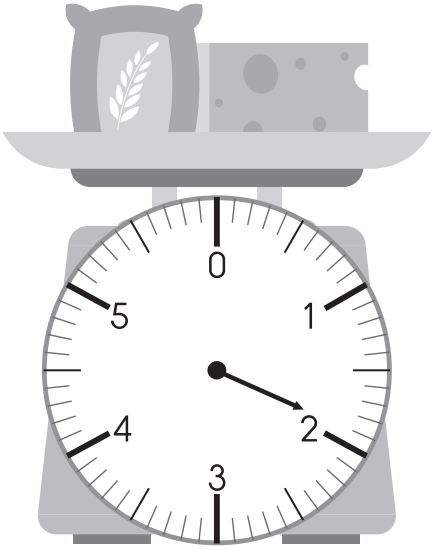

ชีสหนัก 6 ขีด

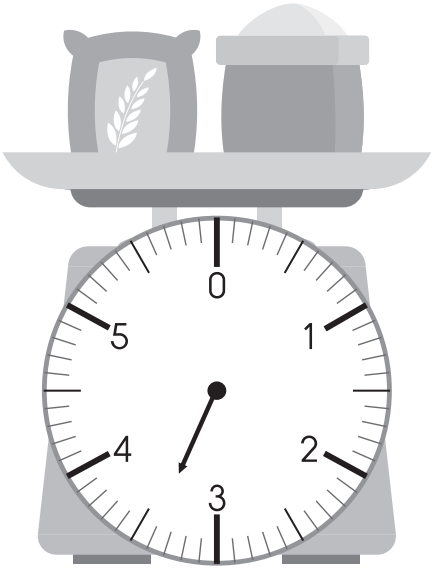

กิโลกรัม	ขีด

ถุงข้าวหนัก_____กิโลกรัม_____ขีด

กิโลกรัม	ขีด

ถุงแป้งหนัก_____กิโลกรัม_____ขีด

ตอบ_____

มากที่สุด น้อยที่สุด